数 量

かぞえよう

がつ	にち	なまえ

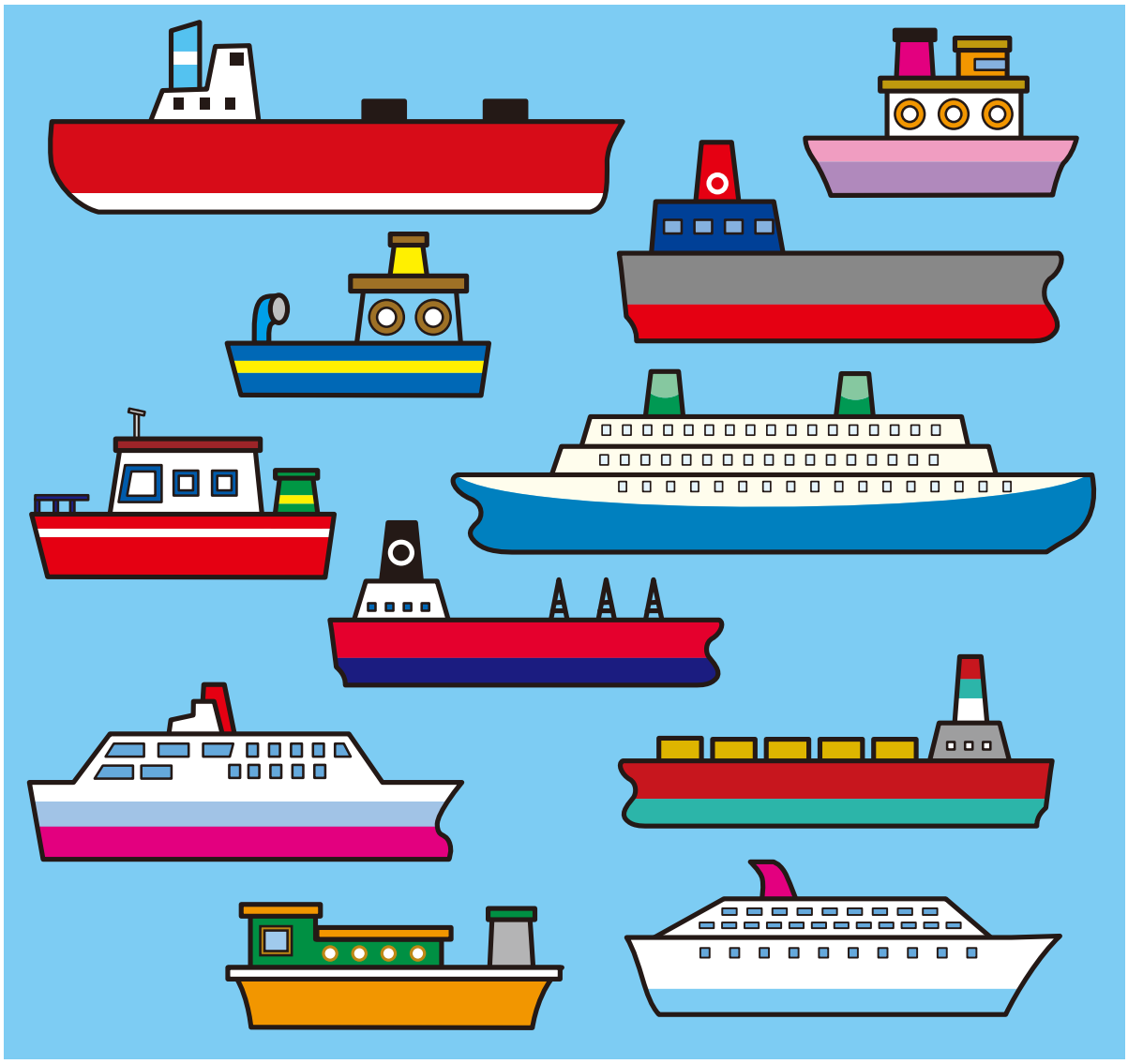

ふねの　かずを　かぞえて、○に　いろを　ぬりましょう。

○ ○ ○ ○ ○ ○ ○ ○ ○ ○
○ ○

© GAKKEN 学習研究社

数と数字

あうのは　どれ

おうちの方へ 具体物（ここでは動物）と、数図（●）、数の言葉（数詞）、数字を対応させるおけいこです。線でつなぐ前に、それぞれの数を確認させてください。

がつ	にち	なまえ

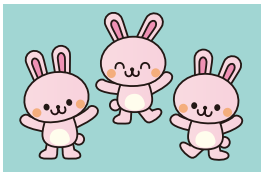

かずと　ことばと　すうじが　あう　ように、
せんで　つなぎましょう。

●●●●●

さん

5

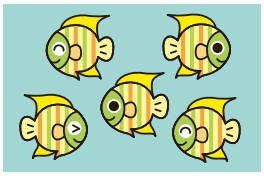

●●

ご

3

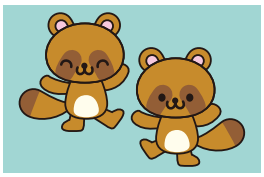

●●●

に

1

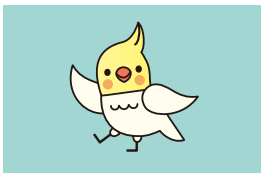

●

し
（よん）

2

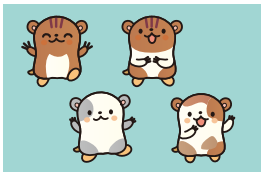

●●●●●
●

いち

6

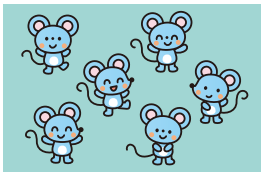

●●●●

ろく

4

© GAKKEN 学習研究社

数と数字

あうのは　どれ

がつ	にち	なまえ

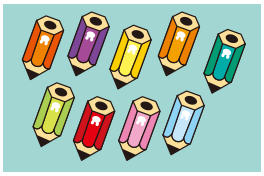

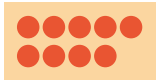

かずと　ことばと　すうじが　あう　ように、
せんで　つなぎましょう。

はち

9

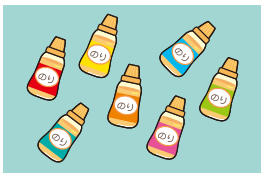

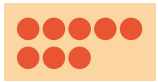

く
（きゅう）

12

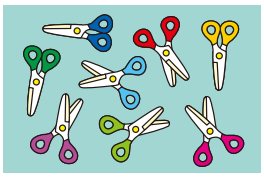

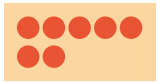

じゅうに

8

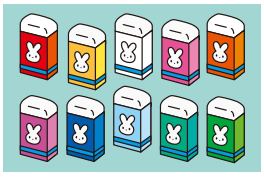

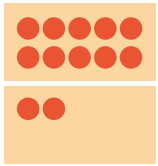

しち
（なな）

11

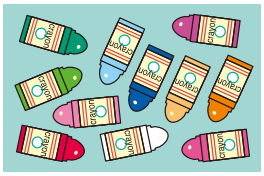

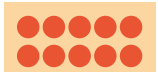

じゅういち

7

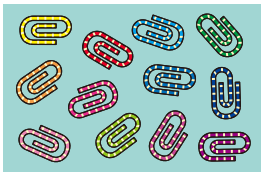

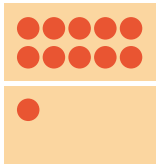

じゅう

10

© GAKKEN 学習研究社